Θέμα	Ομοιοπολικός δεσμός	**Τάξη**	Α΄ Λυκείου

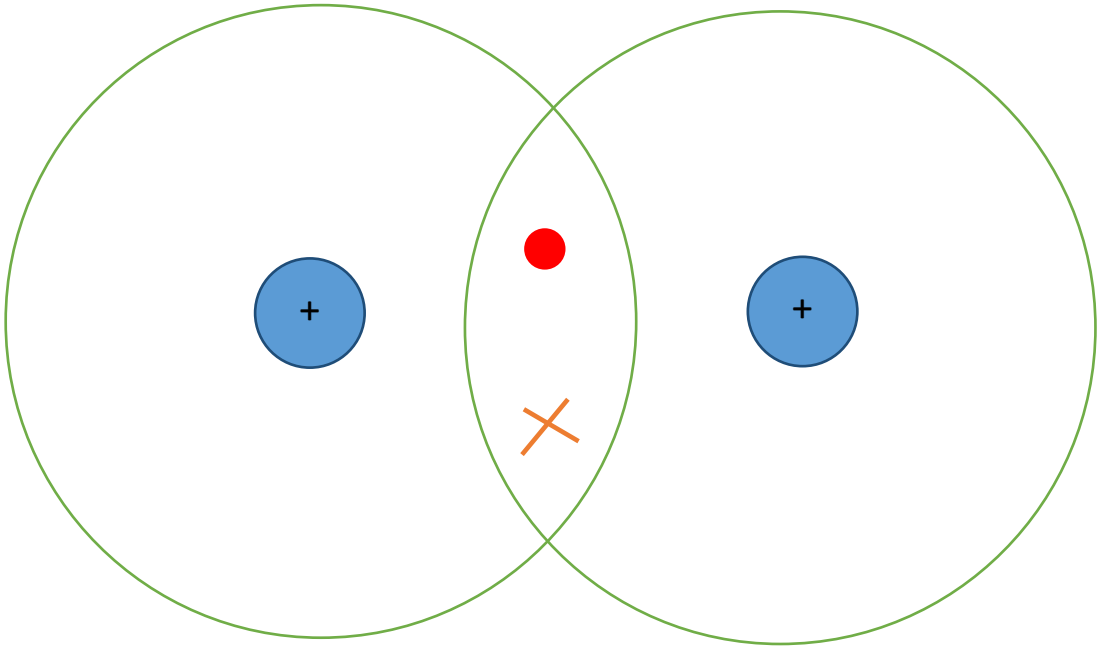

Αυτό το διάγραμμα δείχνει δύο άτομα υδρογόνου. Να σημειώσετε στο διάγραμμα και να δείξετε όλες τις ελκτικές και απωστικές δυνάμεις που αναπτύσσονται.

Μοριακός τύπος	Ηλεκτρονιακός τύπος	Συντακτικός
H_2		H-H
HCl		H-Cl
	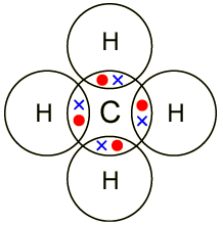	

		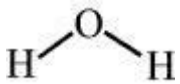
NH_3		
		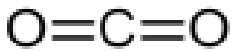
	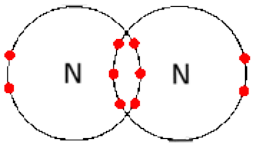	

C_2H_4		
	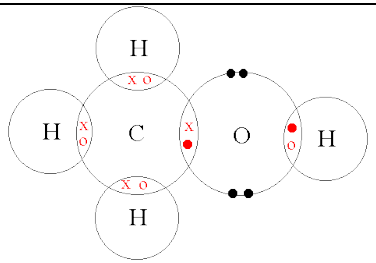	
		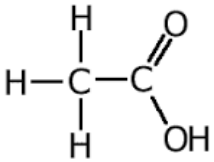
HCN		

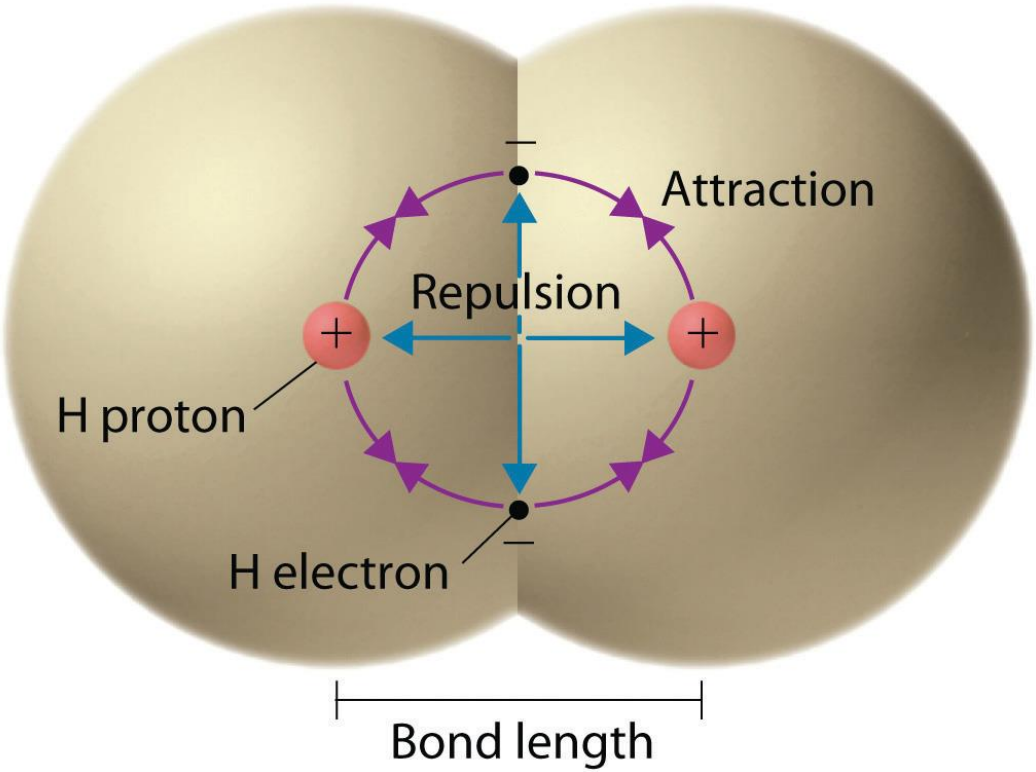

http://2012books.lardbucket.org/books/principles-of-general-chemistry-v1.0/s12-05-lewis-structures-and-covalent-.html

https://youtu.be/Wl5QHeS2UXE?t=45